Сиди правильно!

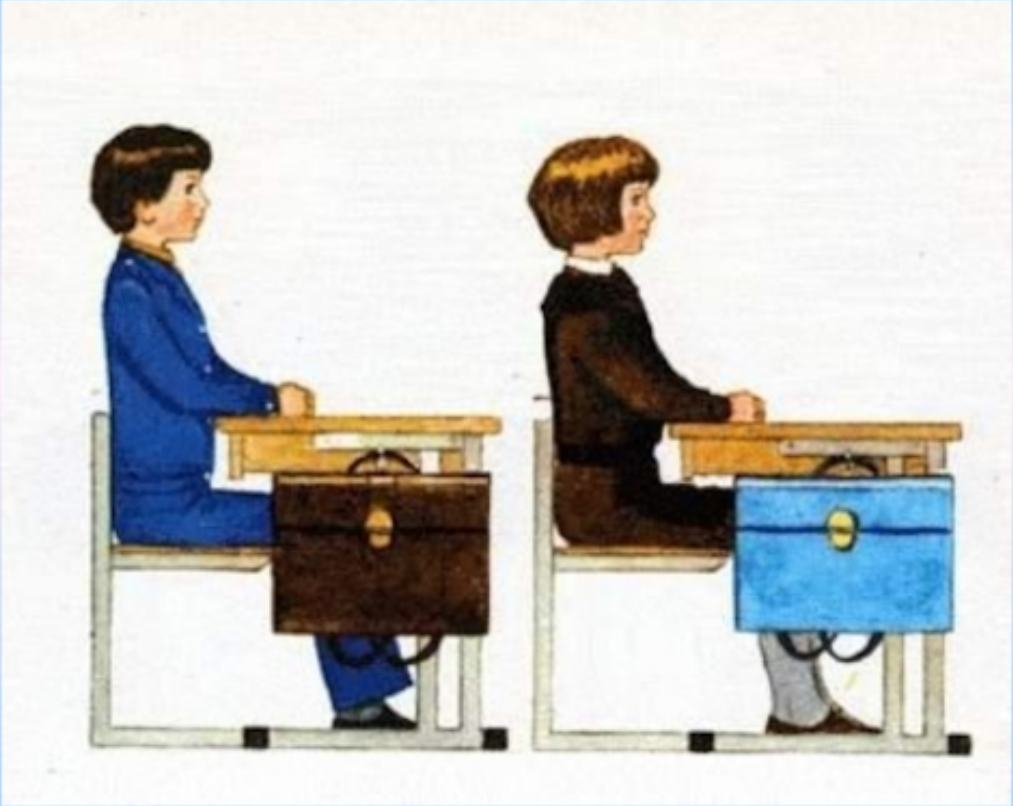

Измерение длины отрезка
Сантиметр

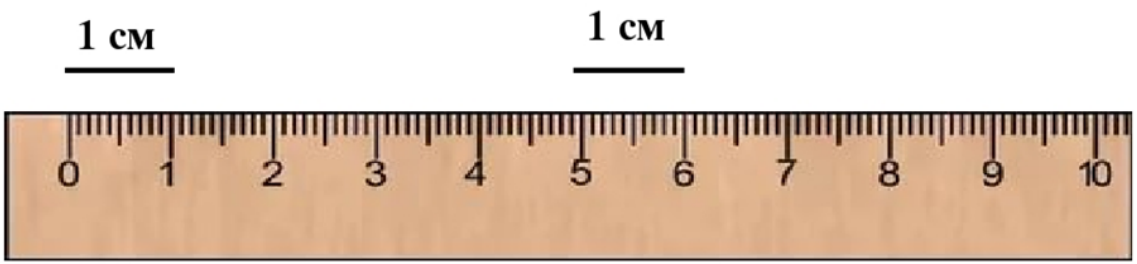

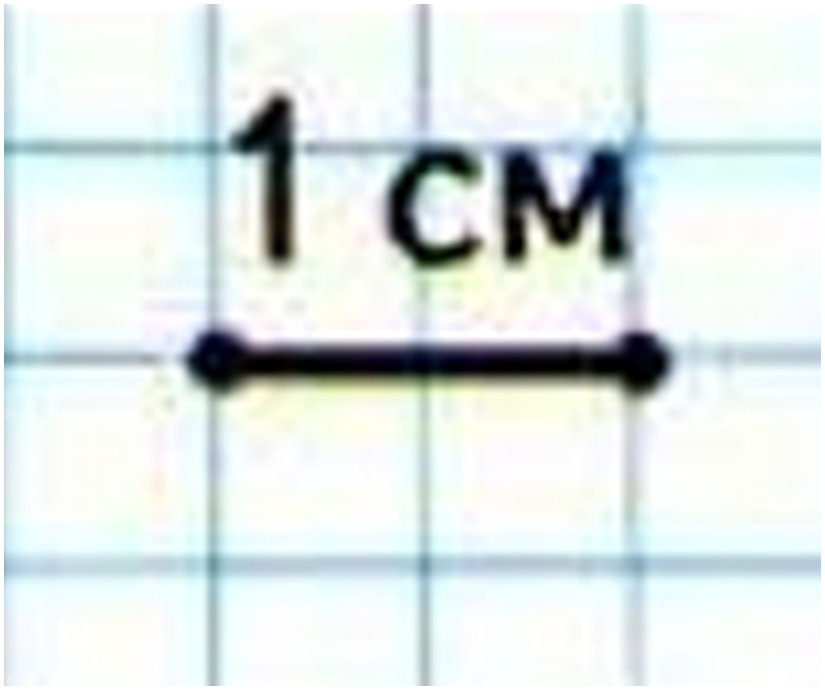
1 см

Кто измерил длину отрезка правильно – Оля или Даша? Объясни.

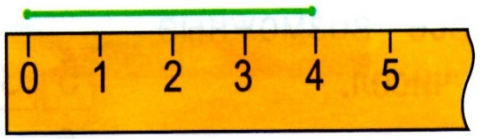

Оля

Ответ: 4 см.

Даша

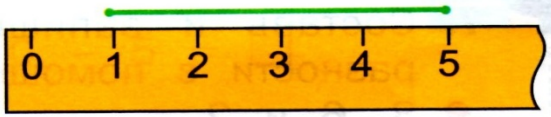

Ответ: 5 см.

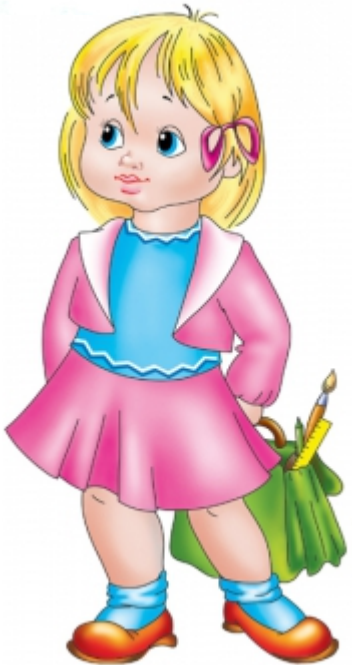

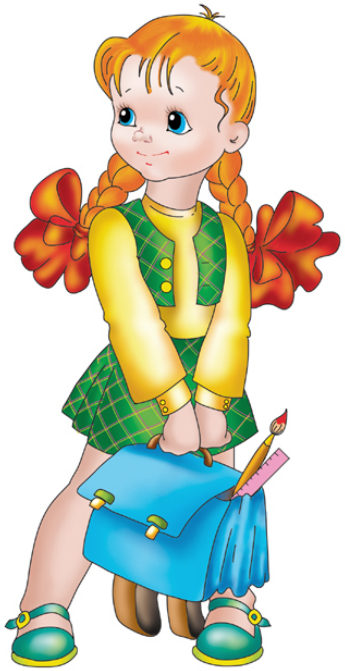

© Fokina Lilia

1)

2)

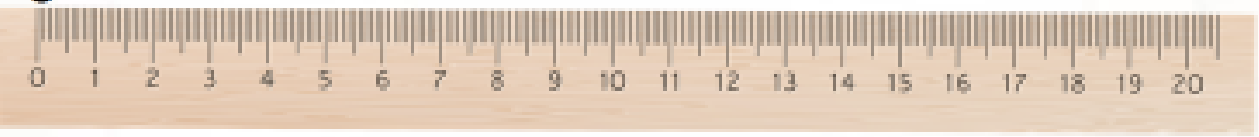

3)

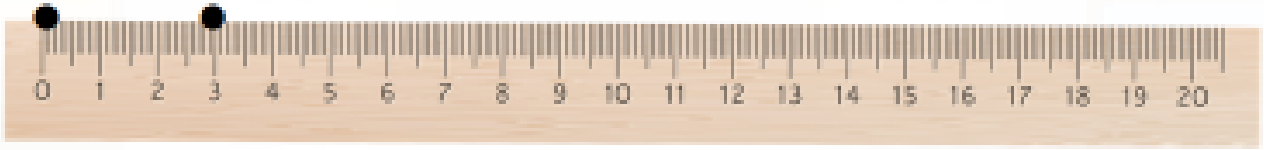

4)

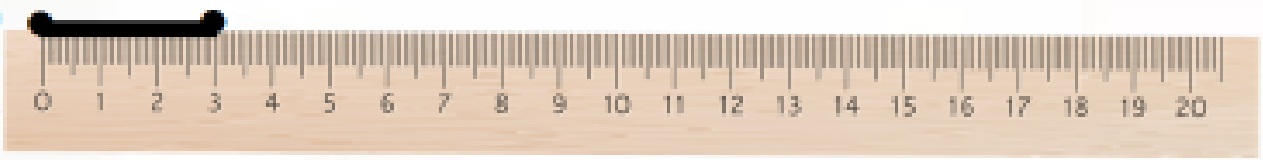

© Fotomalia

Будем учиться измерять отрезки в сантиметрах (при числах: 1 *см*, 5 *см*) и чертить отрезки заданной длины.

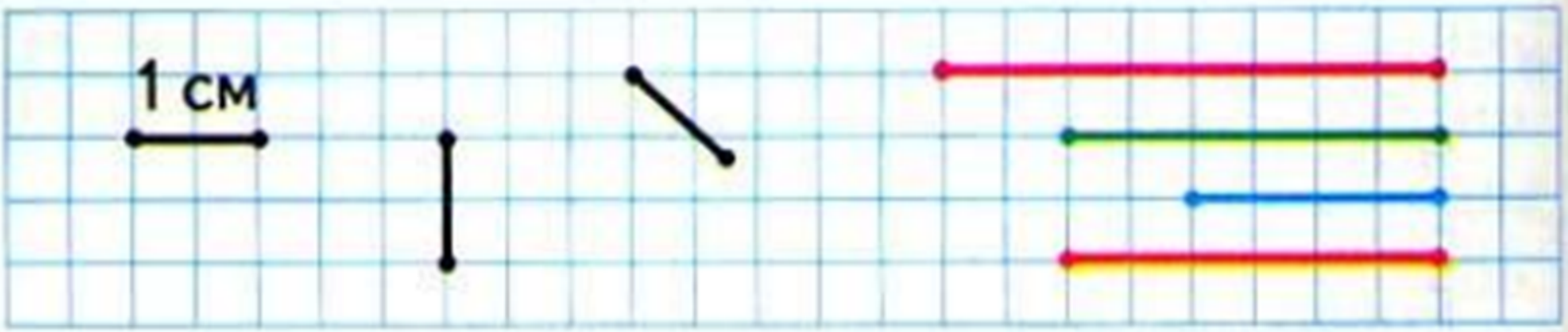

© Fokina Lilia

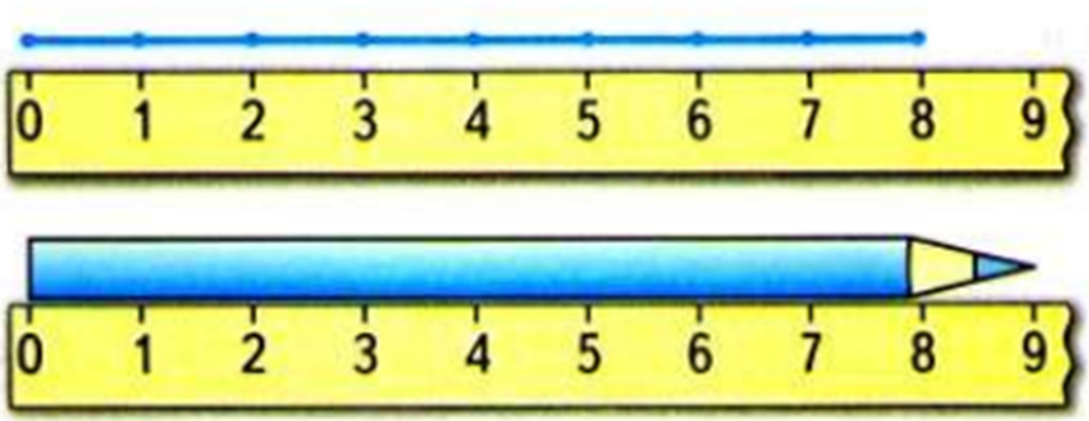

Измерь длины предметов в сантиметрах.

© Fokina Lilia

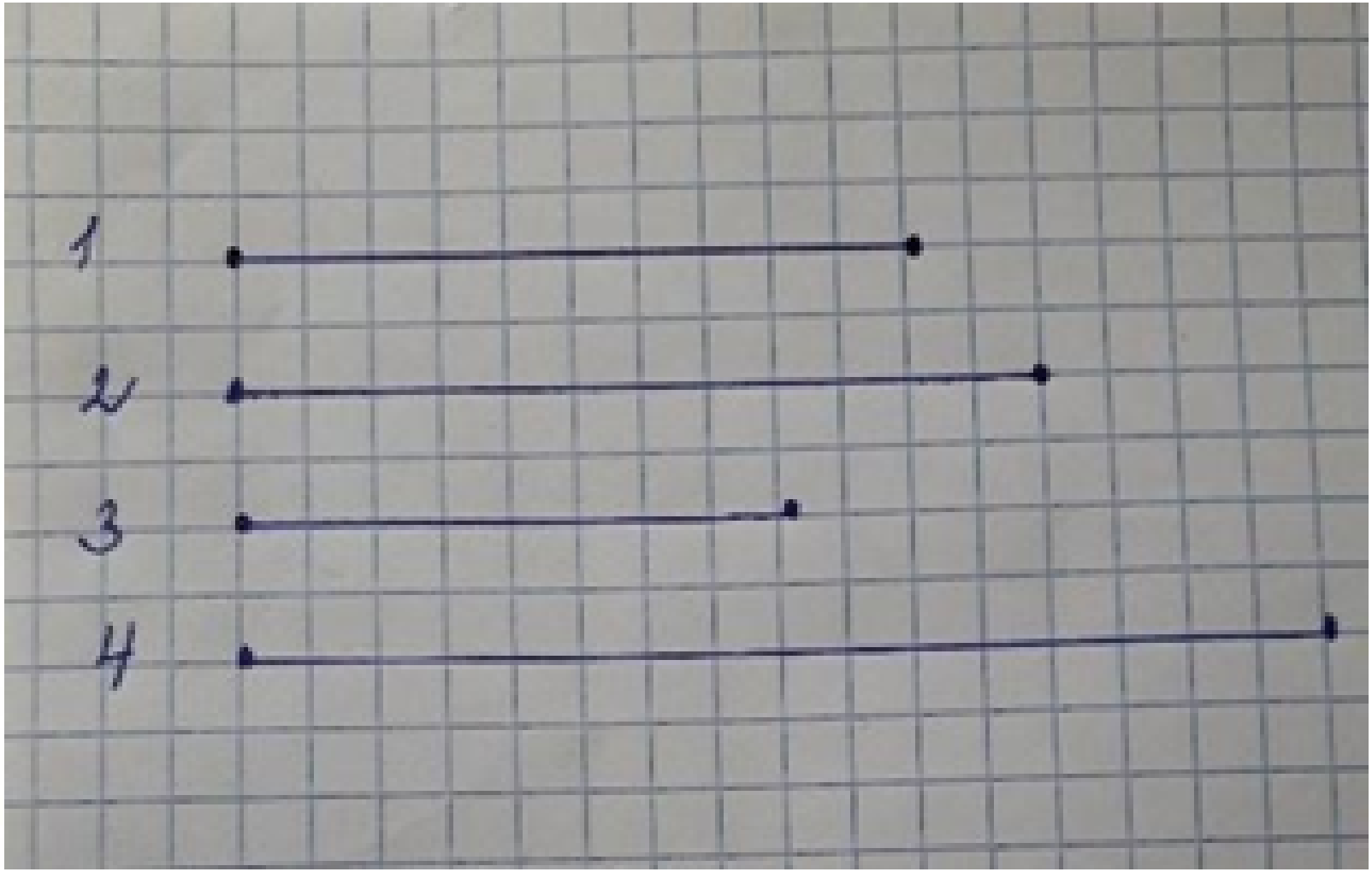

© Fokinstills

Спасибо за старание!
Молодцы!

© Fokina Lilia